②距離・縮尺

次の問いに答えなさい。

縮尺に着目して、サバイ島(サモア)、タヒチ島、ラパヌイ島、イサベラ島(ガラパゴス諸島)の面積が大きい順に並ぶように、島名をドラッグして表を完成させなさい。

解答

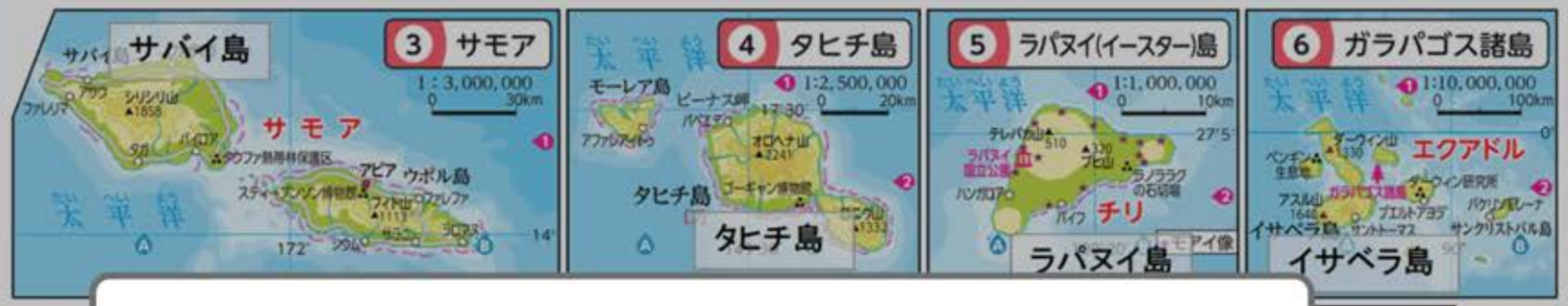

解答パネルは下に表示されるよ

地図

サバイ島　タヒチ島

リセット

②距離・縮尺

次の問いに答えなさい。

縮尺に着目して、サバイ島(サモア)、タヒチ島、ラパヌイ島、イサベラ島(ガラパゴス諸島)の面積が大きい順に並ぶように、島名をドラッグして表を完成させなさい。

解答

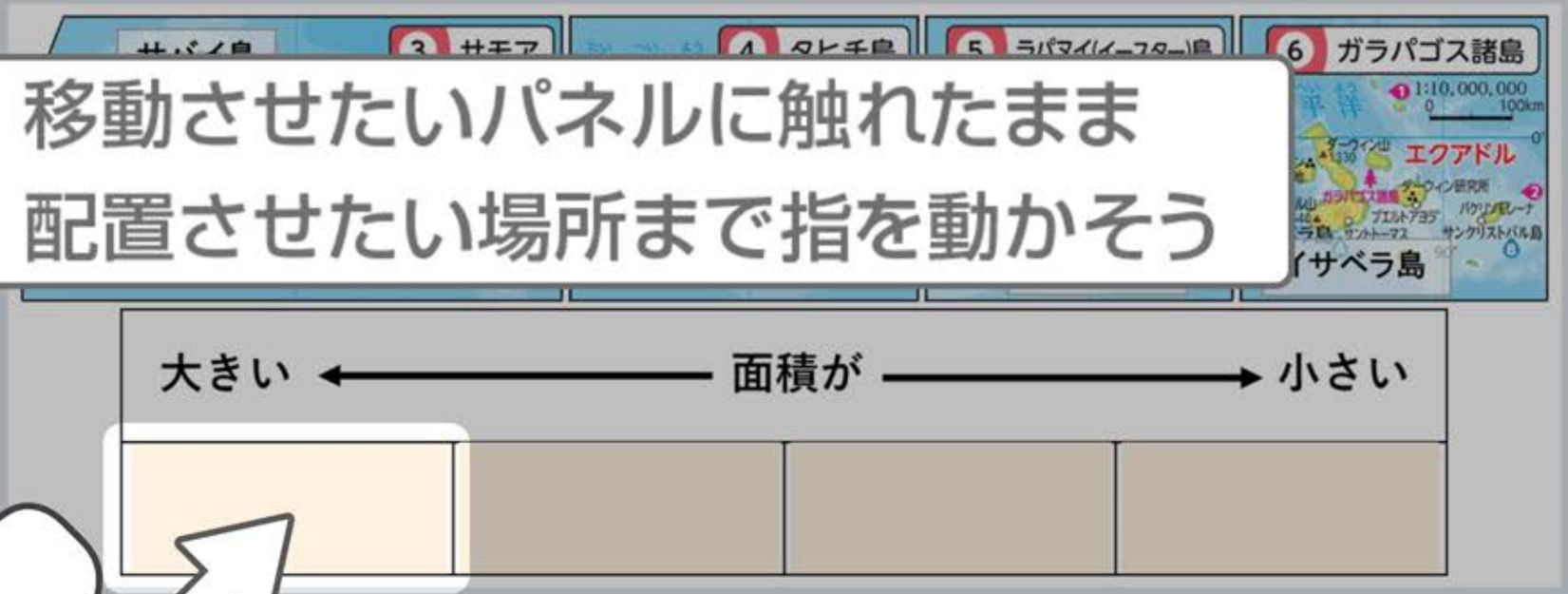

②距離・縮尺

次の問いに答えなさい。

縮尺に着目して、サバイ島(サモア)、タヒチ島、ラパヌイ島、イサベラ島(ガラパゴス諸島)の面積が大きい順に並ぶように、島名をドラッグして表を完成させなさい。

移動できたら指を離そう

解答

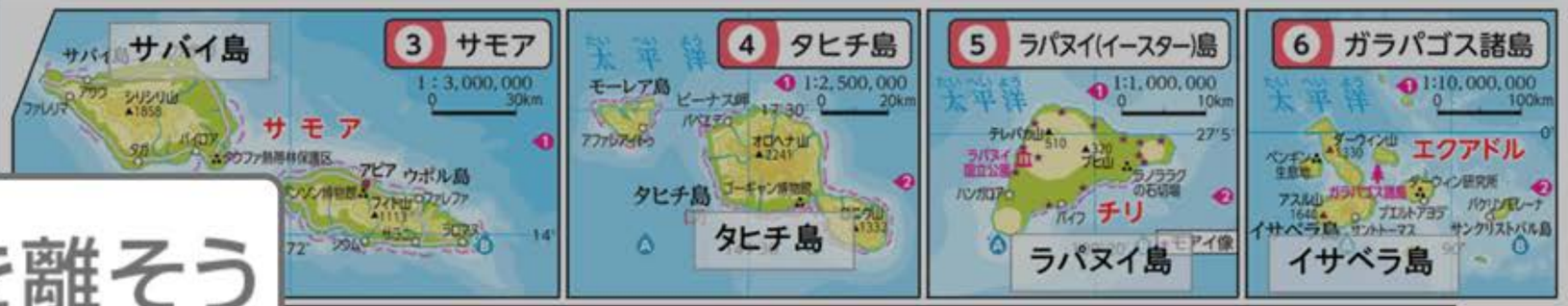

大きい ← 面積が → 小さい

サバイ島			